# * Схема состава объекта. Адрес составной части

**5**

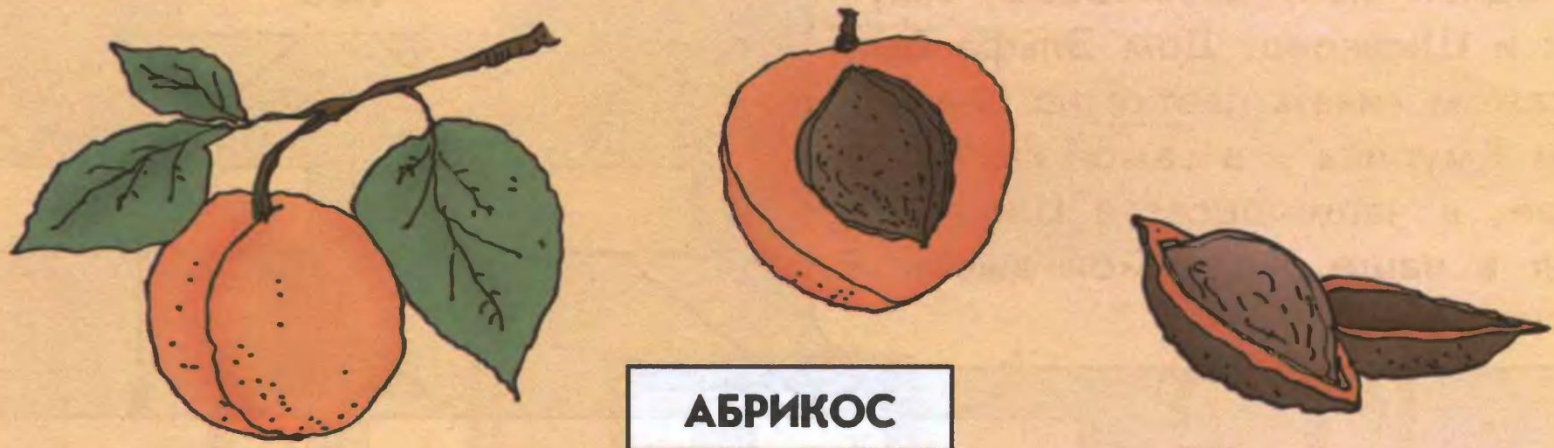

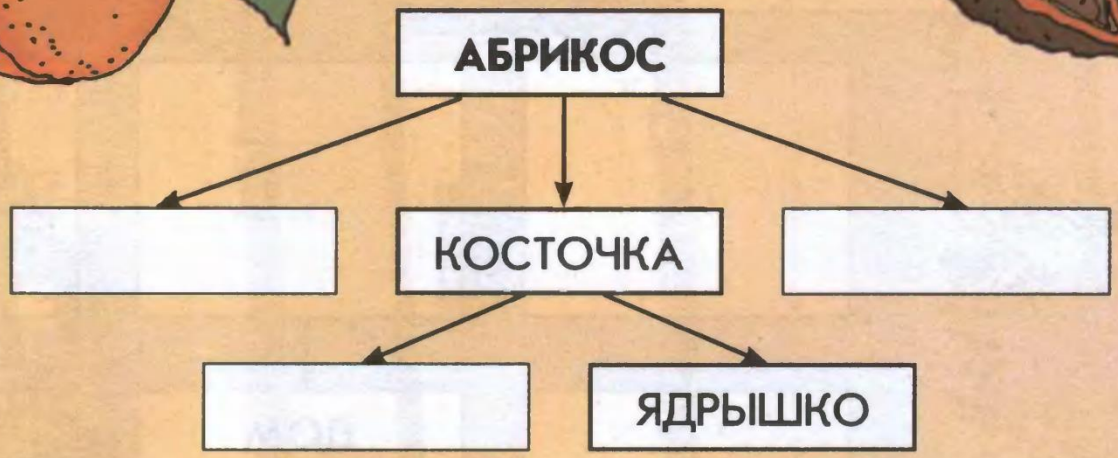

Рассмотри рисунок и впиши пропущенные слова на схеме состава.

Адрес ядрышка в абрикосе: АБРИКОС, КОСТОЧКА, ЯДРЫШКО.

**6**

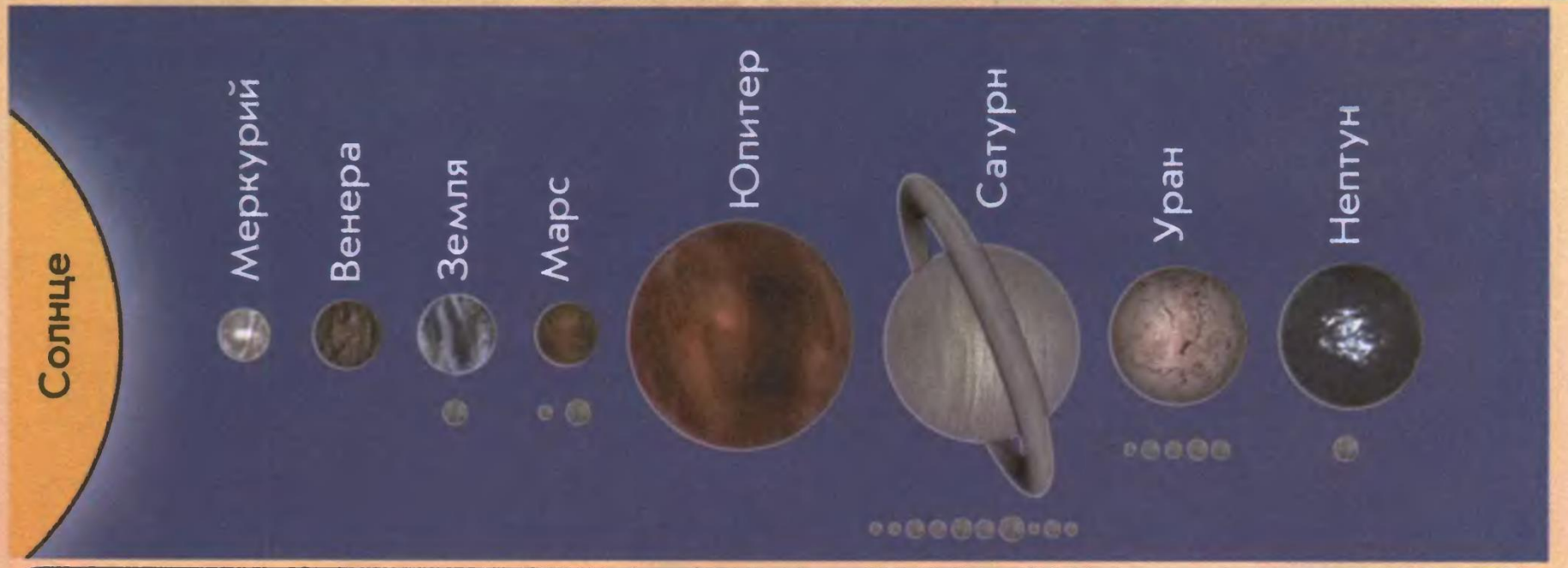

Допиши адрес своей улицы в Солнечной системе.

Адрес улицы: Солнечная система, _____, _____

_____.

**7** Прочитай отрывок из сказки, впиши пропущенные слова на схеме состава. Запиши адреса всех героев сказки.

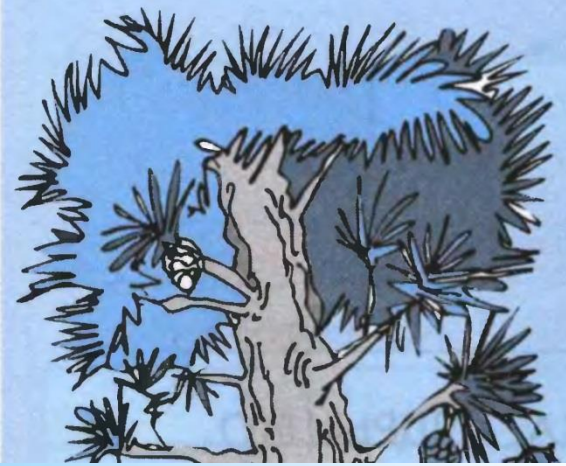

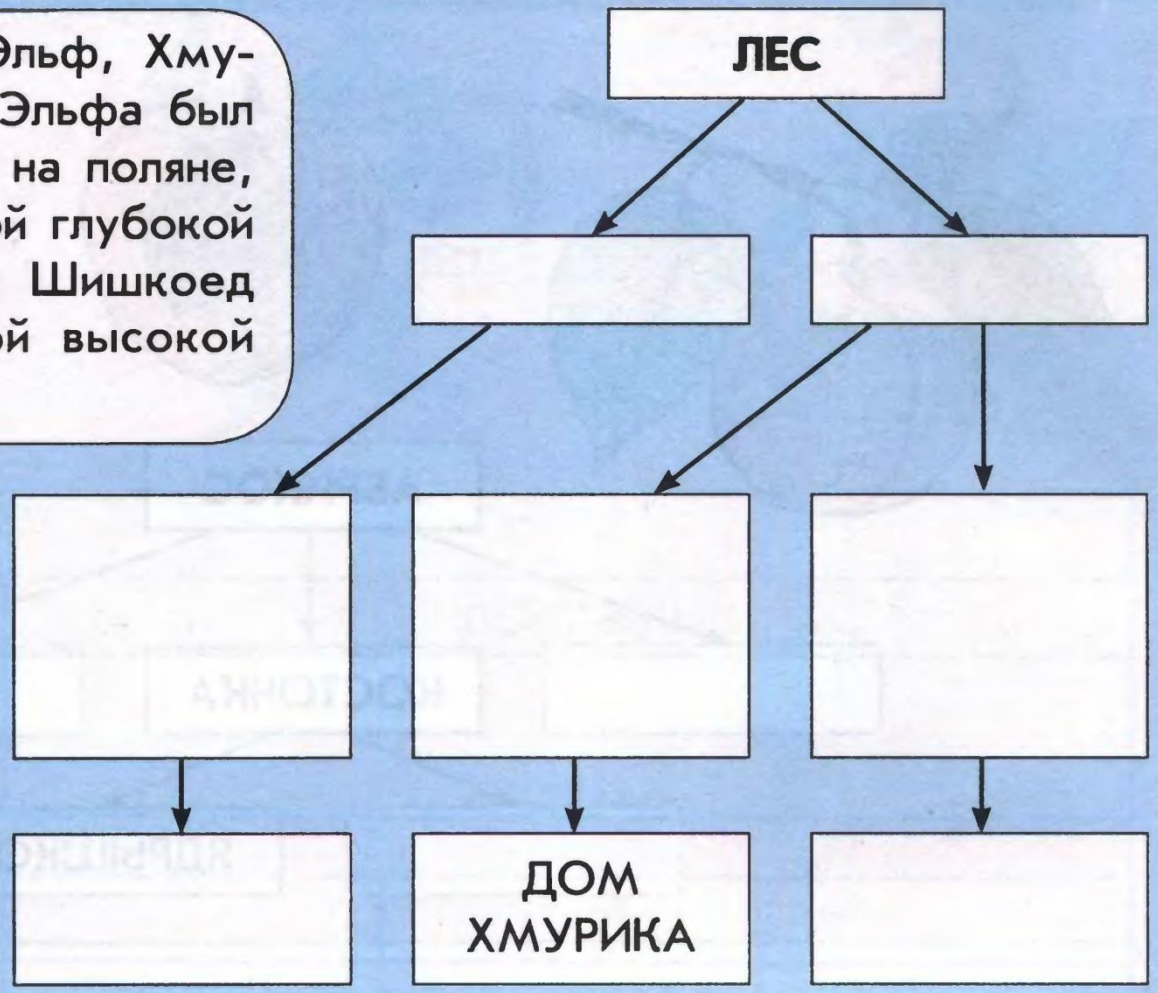

«В одном лесу жили Эльф, Хмурик и Шишкоед. Дом Эльфа был в самом синем цветке на поляне, дом Хмурика – в самой глубокой норе, в чаще леса, а Шишкоед жил в чаще, на самой высокой сосне ...»

Адрес Эльфа: ЛЕС, _____, _____, ДОМ ЭЛЬФА.

Адрес Хмурика: _____, _____, _____, ДОМ ХМУРИКА.

Адрес Шишкоеда: _____, _____, _____, ДОМ ШИШКОЕДА.

**8**

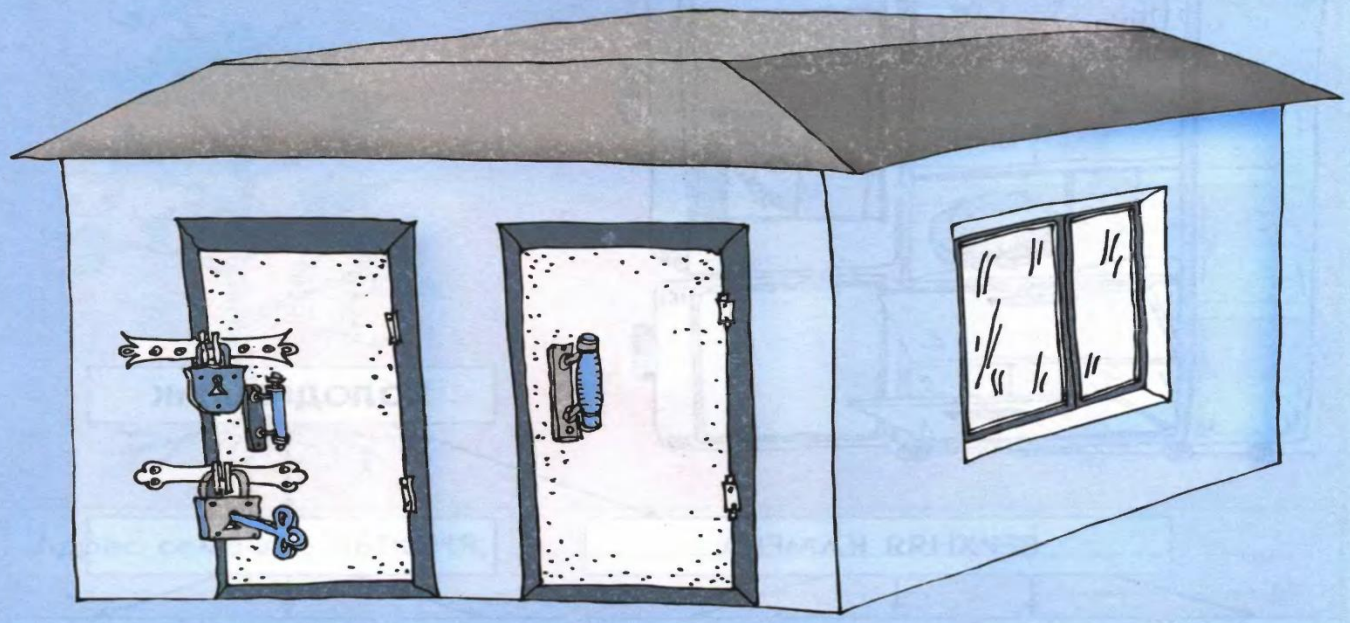

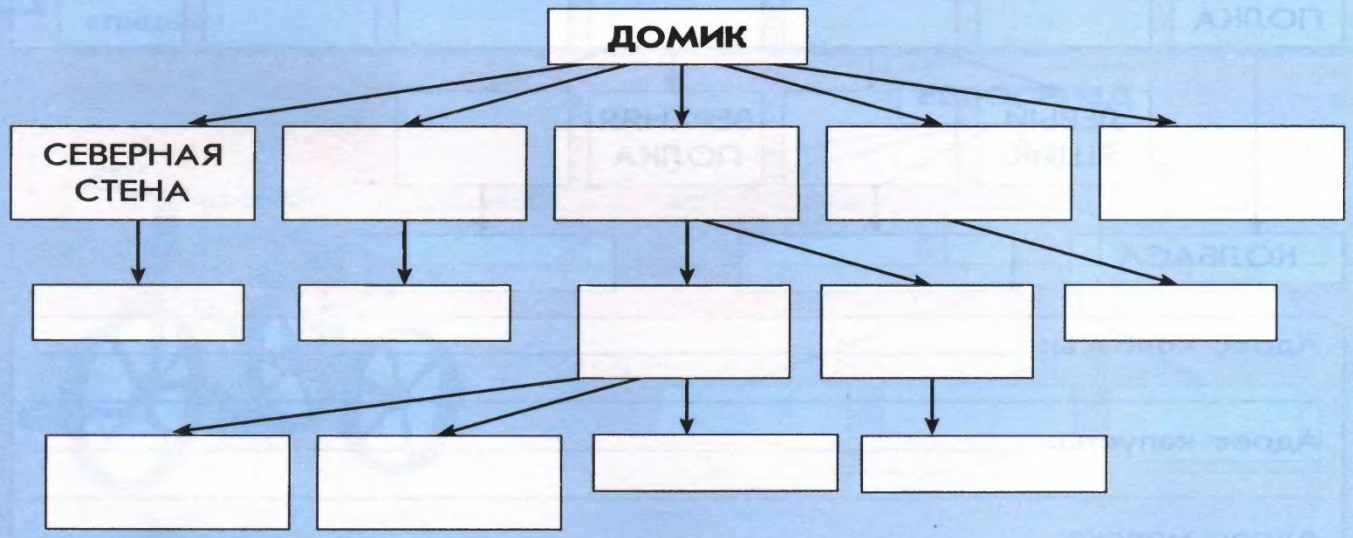

Двери домика находятся с восточной стороны. На север, юг и запад выходит по одному окну.
Заполни схему состава домика. Допиши адрес ключа.

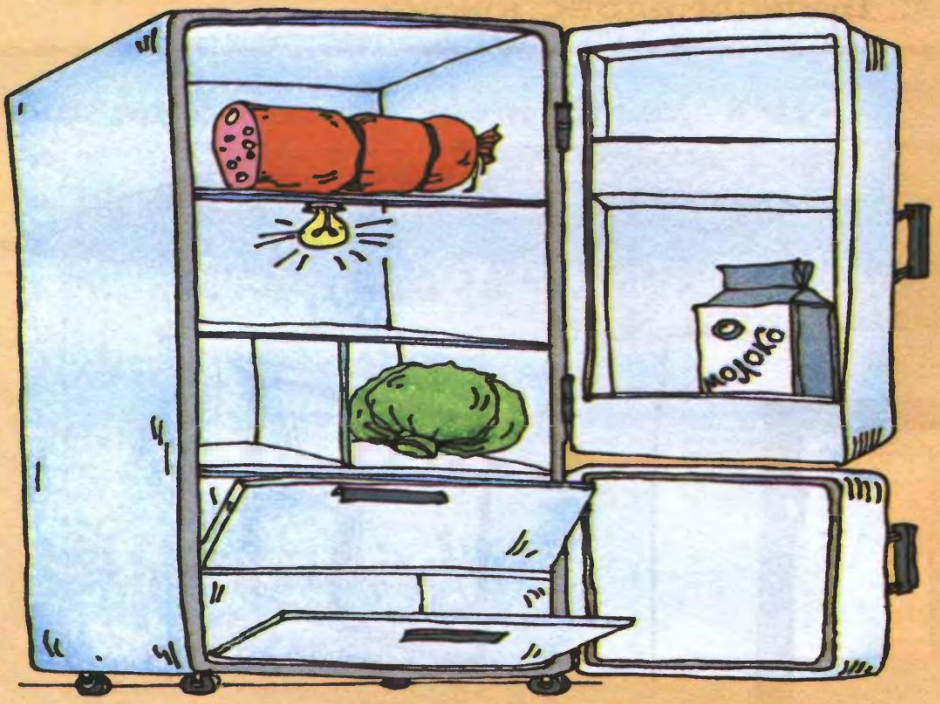

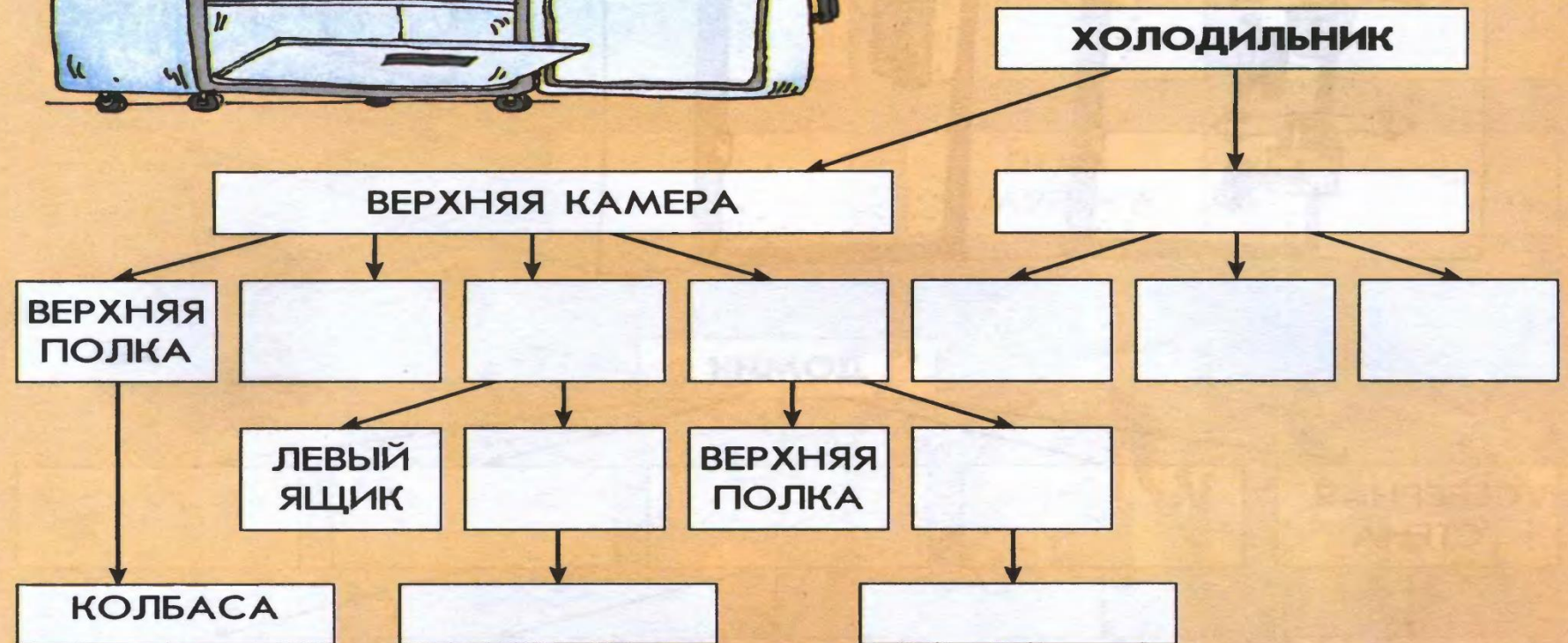

9

Заполни схему состава холодильника. Допиши адреса продуктов.

Адрес колбасы: _____

_____

Адрес капусты: _____

_____

Адрес молока: _____

_____